CENTRE FOR EDUCATIONAL DEVELOPMENT OF MINORITIES
OSMANIA UNIVERSITY

Minorities Welfare Department, Government of Telangana

Nizam College Campus, Gunfoundry, Hyderabad – 500 001.

TET – 2022
Free Coaching Programme

MODEL TEST **PAPER – I** **(URDU MEDIUM)**

Time: 2 hours 30 minutes ***Max. Marks: 150***

Part – I : Child Development and Pedagogy

.1 یہ ایک پیچیدہ تصور ہے۔

(1)طنو (2)نشوونما (3)پختگی (4)یہ تمام

.2 نومولود کی سماجی مسکراہٹSocial Smileاس دور میں دیکھی جاسکتی ہے۔

(1)4تا8ہفتے (2)6تا10ہفتے (3)8تا12ہفتے (4)12تا16ہفتے

.3 پیاجے کے مطابق بچے اس دور میں "درجہ بندیClassification" سیکھتے ہیں۔

(1)Sensory Motor Stageحسی وحرکی درجہ (2)Formal Operational Stageرسمی عملیاتی درجہ

(3)Concrete Operational Stageمقرون عملیاتئ درجہ (4)Pre-Operational Stage ماقبل تفاعلی درجہ

.4 عادل سزا سے بچنے کیلئے اسکول کو بلاناغہ جاتا ہے اور اصولوں کی پابندی کرتا ہے۔ کوہلبرگ مطابق وہ اس اخلاقی درجے میں ہے۔

(1)Pre-conventional Moralityماقبلِ رسمی اخلاقیات (2)Conventional Moralityرسمی اخلاقیات

(3)Post-Conventionalمابعد رسمی اخلاقیات (4)Formal Operational مقرون عملیائی درجہ

.5 آفاقی قواعدUniversal Grammarکے نظریہ کو پیش کرنے والا۔

(1) نوم چومسکیNaom Chomsky (2)کوہلرKohler

(3)پیاجےPiaget (4)کوہلبرگ Kohlberg

.6 Client Centered Therapyکو پیش کرنے والا۔

(1)سگمنڈ فرائڈ (2)ارک ارکسن (3)چامسکی (4)کارل راجرز

.7 1970ءمیں "فلپ زمبارڈو" نامی ماہرِ نفسیات نے ایک مشہور تحقیقی مطالعہ پیش کیا۔ یہ اس نام سے جانا جاتا ہے۔

(1)Prison Study قید خانہ۔ مطالعہ (2)Farm Study زراعتی مطالعہ

(3)Education Study تعلیمی مطالعہ (4)School Study اسکولی مطالعہ

8. کثیر ذہانتی نظریہ پیش کرنے والا

(1)الفرڈ بنے (2)ہوورڈ گارڈنر (3)تھارن ڈائک (4)کوہلبرگ

9. شخصیت Personality کی عالمی قابلِ قبول تعریف پیش کرنے والا۔

(1)سگمنڈ فرائڈ (2)ایڈلر (3)آلپورٹ (4)کلوٹش

10. طلبہ کا مشاہدہ کرنے کا بہتر طریقہ ہے۔

(1)شراکتی مشاہدہ (2)غیر شراکتی مشاہدہ (3)قدرتی تناظر میں مشاہدہ (4)طبّی مشاہدہ

11. Input→Process→Output پر صحیح جوڑ ہے!

(1) Methods→Curriculam→Skill (2)Actions→Data→Ideas

(3)Products→Actions→Skill (4)Curriculum→Methods→Outcomes

12. Skinner (اسکنر) نظریہ اِس ماہرِ نفسیات کے کام سے متاثر ہے۔ اور اِس قانون پر منحصر ہے۔

(1)پیاجے۔ مقرون عملیات (2)تھارن ڈائک - قانون تاثیر

(3)ملٹن - قانونِ آمادگی (4)جان ڈیوی - قانونِ مشق

13. وائی گاٹسکی کے مطابق اکتساب کیلئے عارضی طور پر دی جانے والی امداد ہے۔

(1)Z.P.D (2)سماجی امداد (3)Scaffolding (4)L.A.D

14. Gestalt سے مراد

(1)بامعنیٰ - کلی اکتساب (2)بامعنیٰ - جزوی اکتساب

(3)بامعنیٰ - اکتسابی مواد (4)بامعنیٰ - یکساں اکتساب

15. ایک بچہ T.V پر تشدد کی واردات دیکھ کر گھر میں اُسی کی نقل کرتا ہے۔ اور اپنی گڑیا کے ساتھ تشدد کرتا ہے۔ البرٹ بنڈورا کے مطابق اکتساب کی یہ قسم کہلاتی ہے۔

(1)بصیرتی اکتساب (2)گسٹالٹ اکتساب (3)مطالعاتی اکتساب (4)مشاہدتی اکتساب

16. ایک کام کا سیکھنا دوسرے کام کے سیکھنے پر اثر انداز ہوتا ہے۔ دیگر الفاظ میں اِس کو کہا جاتا ہے۔

(1)Transfer of Learning - اکتساب کی منتقلی (2)Transfer of Skills - صلاحیتوں کی منتقلی

(3)Transfer of Plan-منصوبہ کی منتقلی (4)Transfer of Cognition-ادراکی منتقلی

17. "مدرسہ سماج کی ایک مختصر تصویر ہے" اس ماہر نفسیات کا قول ہے۔

(1)ہرلاک (2)ملٹن (3)جان ڈیوی (4)پیاجے

18. مشمولی تعلیم کو نہ صرف انسانی بنیادوں پر بلکہ مقاصد کے حصول کیلئے بھی شروع کیا جانا چاہئے۔ اس کی سفارشات میں شامل ہے۔

(1)ایشور بھائی پٹیل کمیٹی (2)تارابائی کمیشن (3)کوٹھاری کمیشن (4)قومی تعلیمی پالیسی

19. "Dyslexia" ہے۔

(1)Reading disability (2)Maths difficulty

(3)Writing disability (4)Expression disability

20. نئی نصابی کتابوں کے متعلق اساتذہ کی دلچسپیاں اور رجحانات اِس طریقہ سے بہ آسانی معلوم کی جاسکتی ہیں۔

(1)سروے کا طریقہ (2)مشاہداتی طریقہ (3)تجرباتی طریقہ (4)لائبریری کا طریقہ

21. انکشافی طریقہ کے موجد ہیں۔

(1)نارمن (2)اسکنر (3)آرم اسٹرانگ (4)جان ڈیوی

22. نصاب سے مراد

(1)اسکولی اسباق (2)ہم نصابی اور زائد نصابی سرگرمیاں

(3)زندگی سے جڑی تمام اکتسابی سرگرمیاں (4)کتاب میں موجود تمام اسباق

23. تدریسی مراحل کا پہلا مرحلہ ہے۔

(1)اکتسابی مقاصد کا انتخاب (2)اسباق کا انتخاب

(3)طلباء کا انتخاب (4)تدریسی و اکتسابی اشیاء کا انتخاب

24. NCF-2005 کی اشاعت کرنے والا ادارہ۔

(1)NCERT (2)SCERT (3)CBSE (4)NCTE

25. وہ کھیل جس میں بچے دیگر بچوں کے درمیان کھیلتے ہیں لیکن اُن کے ساتھ مل کر نہیں کھیلتے۔ کہلاتا ہے۔

(1)معاون کھیل-Co-operative Play (2)متوازی کھیل-Parallel Play

(3)مشترکہ کھیل-Associate Play (4)تنہا کھیل-Solitary Play

26. اِس ماہر نفسایات کے مطابق Socio-Cultural Context بچے سماجی و تہذیبی متن ہیں

(1)روگاف (2)جامسکی (3)کوہلر (4)وائی گاٹسکی

27. "تعلیمی و سماجی تحفظ "حقوقِ اطفال کے اِس زمرے کے تحت آتا ہے۔

(1)آزادی کا حق (2)محافظی حق (3)جینے کا حق (4)ترقی پانے کا حق

28. نسیتAnnimism سے مراد

(1)بے جان اشیاء کو جاندار تصور کرنا (2)جاندار اشیاء کو بے جان تصور کرنا

(3)اشیاء کی جاندار اور بے جان میں درجہ بندی کرنا (4)جاندار اور بے جان کے تصور سے عاری ہونا

29. Mentality of apes"کتاب کے مصنف ہیں۔

(1)تھارن ڈائک (2)پاؤلوف (3)کوہلر (4)اسکنر

30. البرٹ بنڈورا کے مطابق مشاہداتی اکتساب ہے۔

(1)سلسلہ واریت Sequencing (2)تقلیدیت Modelling

(3)صورتی تشکیل Shaping (4)حصلہ Structuring

Part II : Urdu (Language – I)

31. یہ صنف ذہنی بیداری اور سماجی حربے کے طور پر بھی استعمال ہوتی ہے۔

(1) مختصر افسانہ (2) ڈرامہ (3) انشائیہ (4) داستان

32. درج ذیل شعر میں یہ صنعت پائی جاتی ہے۔

آج بھی ہو گر ابراہیم سا ایماں پیدا

آگ کر سکتی ہے انداز گلستاں پیدا

(1)مبالغہ (2)حسن تعلیل (3)تجاہل عارفانہ (4)تلمیح

33. زبان کی نوک اور اوپر والے درمیان دانتوں کے اوپر سے یہ حروف نکلتے ہیں۔

(1)ظ-ذ-ث (2)ص-ز-س (3)ج-ش-ی (4)ع-ح

34. حالی کی طویل نظم "مدوجزر اسلام "اس شکل میں لکھی ہوئی ہے۔

(1)مخمس (2)مسدس (3)مثلث (4)دوہا

35. پرندے گھونسلوں میں ہے۔ یہ جملہ مثال ہے۔

(1) فعل امر (2)فعل لازم (3)فعل متعدی (4)فعل ناقص

36. جب کسی کے قول کو ان کے الفاظ میں لکھنا ہو تو اس علامت کا استعمال کیا جاتا ہے۔

(1)! (2)؟ (3)" " (4)( )

37. کلام میں ایسے الفاظ کا استعمال جو معنی کے اعتبار سے ایک دوسرے کی ضد ہوں کہلاتا ہے۔

(1)صنعت تضاد (2)صنعت ایہام (3)حسن تعلیل (4)صنعت تجنیس

38. دھوکے باز انسان سے سبھی بیزار نظر آتے ہیں۔ خط کشیدہ لفظ کی ضد ہے۔

(1)مشتاق (2)دل لگانا (3)محنت کرنا (4)جی لگانا

39. یوم الجمعہ شمس العلماء عید الاضحیٰ یہ سب مثال ہیں

(1)حروف علت (2)حروف شمسی (3)حروف قمری (4)حروف صحیح

40. "ظلم" کا مفعول ہے

(1)مظلوم (2)ظالم (3)ظلمت (4)ظل الٰہی

41. تاج محل خوبصورت عمارت ہے۔ اس جملہ میں اسم کی کیفیت ہے۔

(1)تاج محل (2)عمارت (3)ہے (4)خوب صورت

42. دامان کوہ، وادیٔ گنگا، آبِ زم زم یہ مثالیں ہیں

(1)ترکیب اضافی (2) ترکیب توصیفی (3)مرکب توصیفی (4)مرکب امتزاجی

43. "اتنی بات ہر شخص جانتا ہے کہ ہماری اُردو زبان برج بھاشا سے نکلی ہے اور برج بھاشا خاص ہندوستانی زبان ہے"۔ اُردو کے تعلق سے یہ نظریہ ہے۔

(1)محمد حسین آزاد (2)سر سید احمد خاں (3)ڈاکٹر زور (4)احتشام حسین

44. ہندوستان میں اونچا پہاڑ اور لمبی دریا پائی جاتی ہے۔ اس جملہ میں خبر کی توسیع ہے۔

(1)ہندوستان (2)پہاڑ اور دریا (2)اونچا اور لمبی (4)پائی جاتی

45. علم عروض کے لحاظ سے نون غنہ اور واو معدولہ کو کہا جاتا ہے۔

(1)حروف ملفوظ (2)حروف غیر ملفوظ (3)حروف تقطیع (4)حروف صحیح

46. کسی لفظ کے بعد جُڑ کر ایک خاص معنی پیدا کرنے والے جُز کو کہتے ہیں

(1)سابقہ (2)لاحقہ (3)مفرد لفظ (4)مرکب لفظ

47. جب کسی لفظ کے حقیقی معنی کو ترک کر کے صرف مجازی معنی ہیں استعمال کرنا کہلاتا ہے۔

(1) تشبیہ (2) استعارہ (3) کنایہ (4) مجاز مرسل

48. مجھے رسالہ پڑھنا اچھا لگتا ہے۔ خط کشیدہ لفظ کی جمع ہے۔

(1) رسال (2) رسالت (3) رسائل (4) رسالوں

49. لفظ 'معلم' کے کل کتنے اعداد ہیں۔

(1) 170 (2) 180 (3) 160 (4) 190

50. مٹی کا تیل، دیا سلائی، الو، لال ٹین، مچھر ان کے مضامین ہیں۔

(1) خواجہ حسن نظامی (2) مرزا فرحت اللہ بیگ (3) پطرس بخاری (4) پریم چند

51. سیب + وتد + سبب کی تکرار سے بننے والا رکن ہے۔

(1) مستفعلن (2) فعولن (3) مفاعیلن (4) فاعلاتن

52. دبیر الملک، شمس العلماء 'خاقانی ہند' یہ اسم خاص کی قسم ہے۔

(1) لقب (2) تخلص (3) خطاب (4) علم

53. بلوم نے تعلیمی مقاصد کی درجہ بندی اتنے علاقے میں کی ہے۔

(1) 3 (2) 4 (3) 5 (4) 6

54. خاموش خوانی کے دو اہم مقاصد ہیں۔

(1) خاموش پڑھنا اور سوچنا (2) تیز پڑھنا اور سمجھنا

(3) خاموش مطالعہ اور خاموش فہمی (4) زود خوانی اور مطلب فہمی

55. تدریسی مقاصد اس کو کہتے ہیں۔

(1) جن کو تحریر کرنا منصوبہ سبق کے لئے ضروری ہے (2) جن کی تکمیل مدرس کے لیے ضروری نہیں

(3) جن کا تعلق سبق کے اختتام پر ہوتا ہے (4) جن کا حصول سبق کے اختتام پر مقصود ہوتا ہے

56. موجودہ نصابی کتب میں زبان شناسی / قواعد اس طریقہ تدریس کے اصول پر مبنی ہے۔

(1) استقرائی طریقہ (2) استخراجی طریقہ (3) سمجھو بولو طریقہ (4) بیانیہ طریقہ

57. پروجکٹر کا شمار ہوتا ہے

(1) سہ ابعادی آلات (2) تمثیلی آلات (3) نمائشی آلات (4) سمعی و بصری آلات

58. اس طریقہ میں سب سے پہلے حروف تہجی کے نام سکھائے جاتے ہیں اور پھر حروف کی شناخت کروائی جاتی ہے۔

(1)ابجدی طریقہ (2)صوتی طریقہ (3)اجزائی طریقہ (4)مسائلی طریقہ

59. "ذوق سلیم کی تربیت" تدریس اُردو کا یہ مقصد ہے۔

(1)افادی (2)کلچری (3)بنیادی (4)غیر اہم

60. کمرہ جماعت میں سوالات کرتے وقت مدرس کو خیال رکھنا چاہئے کہ

(1)سوال پوری جماعت سے کیا جائے (2)مخصوص طالب علموں سے کیا جائے

(3)انفرادی طور پر ہر طالب علم سے کیا جائے (4)پیچھے بیٹھنے والے طلباء سے کیا جائے

Part III : English (Language II)

Passage : Read the passage and answer the questions.

Marketing refers to any activities that a company uses to promote its products and services and improve its market_share. In order to be successful, marketing requires a combination of advertising savvy, sales, and the ability to deliver goods to end-users. This is normally undertaken by specific professionals or marketers who can work internally (for companies) or externally with other marketing firms.

Traditionally, corporations focused on marketing through print, television, and radio. Although these options still exist today, the rise of the internet led to a shift in the way companies reached consumers. That's where digital marketing came into play. This form of marketing involves the use of websites, social media, search_engines, apps—anything that incorporates marketing with customer feedback or a two-way interaction between the company and customer.

Increased technology and newer trends forced companies to change the way they marketed themselves. Email was a popular marketing tool in the early days of digital marketing. That focus shifted to search engines like Netscape, which allowed businesses to tag and keyword stuff to get themselves noticed. The development of sharing sites like Facebook made it possible for companies to track data to cater to consumer trends.

Smartphones and other digital devices are now making it easier for companies to market themselves along with their products and services to consumers. Studies show that people prefer using their phones to log on to the internet. So it should come as no surprise that 70% of individuals make buying decisions (usually on their phones) before they actually hit the purchase button.

61. What made the companies change their marketing strategies?
(1) increased population and newer requirements
(2) decreased technology and older trends
(3) increased technology and newer trends
(4) stable technology and traditional trends

62. What is the meaning of the word 'savvy' as per the passage?
(1) disinterest for information (2) less knowledge

(3) Interest to know (4) no need of knowing the information

63. What allowed businesses to tag to get noticed, as per the passage?
(1) emails allowed to businesses to tag
(2) smartphones used to be the source of business
(3) newspapers were another source for business
(4) search engines like Netscape

64. What made it possible for companies to track data to cater to consumer trends
(1) the decrease in the production of crude oil
(2) the increase in the production of unnecessary products
(3) the fall in the demand for the electronics
(4) The development of sharing sites like Facebook

65. What requires marketing to be successful, as per the passage?
(1) big investment, big number of stake holders
(2) a combination of advertising savvy, sales, and the ability to deliver goods to end-users
(3) a large space for the establishment of the company
(4) a large network of customers

6-10 The following passage contains numbered blanks. Identify the correct option for each of the blanks from those given against each other.

A few years later war_____ between the potter's country and a much_____ neighbor. The king immediately gathered a large army. But he _____ that it was not enough to save his country from defeat. He needed a hero to lead his army. Where _____ he find such a brave man? The king hurriedly called his ministers _____ and asked their advice.

66.	(1) called	(2) announced	(3) broke out	(4) stepped
67.	(1) stronger	(2) enemy	(3) stranger	(4) cordial
68.	(1) ordered	(2) borrowed	(3) defeated	(4) realized
69.	(1) may	(2) could	(3) should	(4) need
70.	(1) single	(2) separately	(3) responsibly	(4) together

71. He said to aspirants, "You need to spend some time for practice". The correct reported speech for the given statement is
(1) He asked them to spend time
(2) He ordered them all to think of some time
(3) He suggested aspirants to practice with time frame
(4) He told the aspirants to spend some time for practice.

72. pick out the correct sentence among the following.
(1) He had applied for the transfer before others decided
(2) They have went for the vacation
(3) we did not replied to the letter
(4) she have not taken the notes

73. Identify the finite clause from the given

(1) Born in a poor family (2) being a politician
(3) she acted in a short film (4) hailing from a aristocrat family

74. I wish to change the vehicle this monsoon.
This sentence can mean
(1) he wanted to change the vehicle in the past
(2) he was told to change the vehicle
(3) he is planning to change his vehicle
(4) he had already changed the vehicle

75. identify correct question tag for the sentence.
That young boy is an international motivational speaker,_____?
(1) didn't he (2) does he (3) couldn't he (4) doesn't he

76. A person above 100 years of age is given special incentives by the government, has a one word substitute
(1) septuagenarian (2) senior citizen (3) centenarian (4) zero aged

77. The people of the nation have 'voted out' the century old party, the meaning of the given phrasal verb
(1) gave second chance (2) defeated
(3) did not participate in voting (4) sold their votes

78. Teaching in the private school is the 'bread and butter'means
(1) hobby (2) main livelihood (3) vocation (4) last option

79. The Chief Minister is the ex-officio chairman of the many offices, the meaning of the foreign phrase is
(1) elected by the MLCs (2) nominated by the President of the country
(3) promoted by the Governor (4) by virtue of his/her office

80. In the word 'honorary'
(1) o is silent (2) h is pronounced (3) h is silent (4) h is stressed

81. I want <u>to start</u> my own recording studio. Select the correct phrasal verb for the underlined.
(1) see up (2) show up (3) set in (4) set up

82. Identify the *relative clause* from the given.
(1) copiers will be punished (2) those who copy will be punished
(3) coping must be avoided (4) write the exam honestly

83. Reading comprehension is an example of
(1) developing writing skill (2) only for vocabulary
(3) purely to test grammar (4) skimming

84. They (i) / have (ii) / never help (iii) / a single person (iv) / in their life (v) Identify the part that has error. Mentioning subject in this kind of letters is must
(1) personal (2) official (3) letters to siblings (4) letter to editor
i) only b ii) only d iii) a and b iv) b and d

85. Dictionary skills is an example of this
(1) speaking skills (2) study skills (3) listening skills (4) writing skills

86. Phonetic transcription is an example of
(1) note taking (2) note making (3) handwriting (4) oral skills

87. A good test must distinguish between
(1) a good and poor students (2) only good students
(3) average students (4) extraordinary students

88. Syllabus designing is categorized into content-based, method based and
(1) material based (2) skill- based (3) location based (4) person based

89. Group discussion is a part of this method
(1) grammar translation (2) reading
(3) structural (4) communicative

90. Listening is a
(1) productive skill (2) simpler skill (3) receptive skill (4) oral skill

Part IV(a) : Mathematics – Content

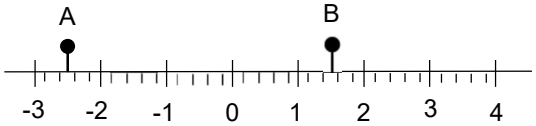

.91 اعدادی خط پر A اور B ترتیب وار یہ ہیں

(1) $1\frac{3}{5}$ ، $-2\frac{2}{5}$ (2) $-1\frac{3}{5}$ ، $2\frac{2}{5}$ (3) $\frac{-7}{5}$ ، $\frac{-10}{5}$ (4) 1 اور 3

.92 مندرجہ ذیل میں یہ ایک فیثا غورثی اعداد کی مثال نہیں ہے

(1) 3, 4, 5 (2) 30, 40, 50 (3) 225, 300, 375 (4) 5, 12, 13

.93 اگر دو اعداد 225 اور 400 ہیں ان کا ع-ا-م 25 ہے۔ تب ان کا ذ-ا-م یہ ہو گا۔

(1) 90,000 (2) 6300 (3) 3600 (4) 9000

.94 مندرجہ ذیل میں یہ ایک غیر مختتم تکراری اعشاریہ ہے۔

(1) $\frac{105}{5^3 \times 2^4}$ (2) $\frac{3334}{5^8}$ (3) $\frac{5545}{2^{10}}$ (4) $\frac{3313}{3^4}$

.95 کسر $\frac{13}{7}$ کو کس عدد کی مقلوب سے ضرب دیا جائے کہ حاصل $\frac{13}{4}$ ہو

(1) $\frac{7}{4}$ (2) $\frac{4}{7}$ (3) $\frac{4}{13}$ (4) $\frac{13}{4}$

.96 "احمد" 780 صفحوں کی کتاب کا $\frac{2}{3}$ حصّہ چند دنوں میں پڑھ چکا ہے تب اسکے باقی بچنے والے صفحوں کی تعداد یہ ہو گی۔

(1)520 (2)260 (3)360 (4)کوئی نہیں

.97 "علی" -/54,000روپیوں میں 12 کولر(cooler)خریدتا ہے اگر وہ 27 کولر خریدنا چاہتا ہے تب کتنے روپیئے خرچ کرنے ہونگے۔

(1) 1,20,000 (2) 1,21,000 (3) 1,21,500 (4) 2,11,500

.98 $1^{2020}+1^{-2022}+1^{2024}$ کی قدر یہ ہے۔

(1)∞ (2)3 (3)2 (4)1

.99 "طیب" ایک کار کو 20% نفع حاصل کرتے ہوئے -/12,00,000 میں فروخت کرتا ہے۔ اور دوسری کار کو 20% نقصان سے -/12,00,000 میں فروخت کرتا ہے۔ تب اس کا کل نفع ٪ یہ ہوگا۔

(1)4٪ نقصان (2)2٪ نفع (3)1٪ نقصان (4)1٪ نفع

.100 ایک عدد کا 80٪، 1000 ہے تب عدد ہوگا

(1)1200 (2)1400 (3)1250 (4)1500

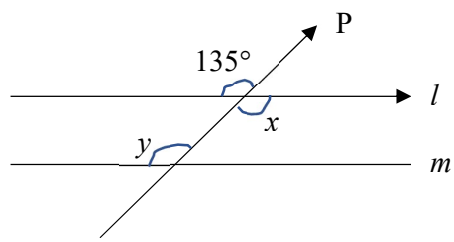

.101 متصلہ شکل $(l \parallel m)$

تب $x+y=$ ___

(1)135° (2)90° (3)270° (4)360°

.102 مثلث $\Delta PQR \sim \Delta ABC$ اگر $AB:PQ=3:5$ مذید مثلث ΔPQR کا رقبہ 200 مربع میٹر ہے تب ΔABC کا رقبہ یہ ہے۔

(1)100 مربع میٹر (2)120 مربع میٹر (3)160 مربع میٹر (4)72 مربع میٹر

.103 Euler's کا رشتہ یہ ہے

(1) $E+2=F+V$ (2) $E-2=F+V$ (3) $E+V=F-2$ (4) $E+F=V+2$

.104 مربع اور مستطیل کے احاطہ مساوی ہیں اگر مستطیل کا احاطہ 64 میٹر ہے تب مربع کا رقبہ ہوگا۔

(1)16 مربع میٹر (2)216 مربع میٹر (3)256 مربع میٹر (4)32 مربع میٹر

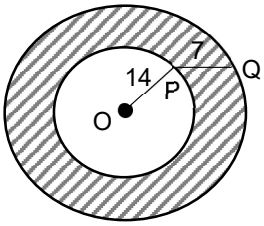

.105 متصلہ شکل میں 'O' مرکز ہے

تب سیادار حصّہ کا رقبہ ہوتا ہے۔

(1)660مربع میٹر (2)880مربع میٹر (3)990مربع میٹر (4)770مربع میٹر

.106 اگر ایک مکعب کا ضلع 5 میٹر ہے تب ایسے 4 مکعبوں کو ایک ساتھ جوڑ کے رکھنے میں حاصل شکل کا کل سطحی رقبہ ہو گا

(1)225مربع میٹر (2)360مربع میٹر (3)450مربع میٹر (4)900مربع میٹر

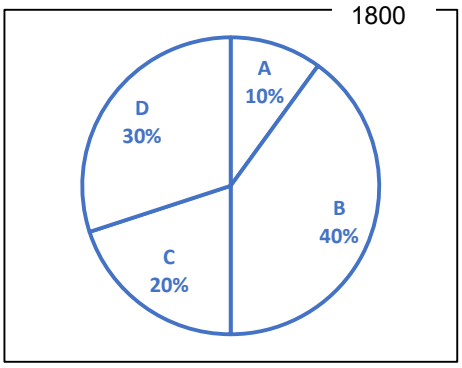

.107 ایک pie chart میں چار طلباء A،B،C اور D کے فیصد ترتیب وار 10%, 40%, 20% اور 30% ہے۔ اگر 1800 صفحوں والی کتاب کو اسی Pie Chart سے ظاہر کیا گیا ہے تب A اور B دونوں کل کتنے صفحات پڑھ چکے ہیں

(1)450صفحات (2)900صفحات (3)600صفحات (4)350صفحات

.108 1 تا 100 اعداد کا اوسط یا حسابی اوسط یہ ہے

(1)50 (2)100 (3)50.5 (4)5050

.109 ایک جماعت میں کل 100 طلباء ہیں جو ایک امتحان میں اسطرح نشانات حاصل کرتے ہیں جن کو جدول میں ظاہر کیا گیا ہے۔ تب جماعت کے طلباء کے نشانات کا بہتانیہ (Mode) یہ ہے

حاصل کردہ نشانات	طلباء کی تعداد
35	10
25	20
75	25
50	20
40	25

(1) 75, 40 (2) 25, 50 (3) 35, 75 (4) کوئی نہیں

.110 اعداد صعودی ترتیب وار اسطرح ہیں $x_1, 2x_1, 3x_1, 4x_1, 5x_1, 6x_1, 7x_1, 8x_1$ اگر ان کا وسطانیہ 369 ہے تب x کی قدر ہے

(1) 41 (2) 82 (3) 91 (4) کہ نہیں سکتے

.111 عبارت $3x^2y^4z^5$ اور $11x^9y^3z^2$ کا حاصل ضرب ____ = $a^3+b^3+c^3$

(1) $33x^{18}y^{12}z^{10}$ (2) $33x^7y^{-1}z^{-3}$ (3) $33x^{11}y^7z^7$ (4) $33x^7y^1z^3$

.112 اگر $3^x = 25$ تب _____ = 3^{x+3}

(1) 25×9 (2) 25×27 (3) 675 (4) B اور C دونوں

.113 $x^3+5x^2+11x+15$ کے اجزائے ضربی یہ ہیں

(1) $(x+3)(x^2+2x+5)$ (2) $(x+3)(x^2+2x-5)$

(3) $(x-5)(x^2+2x+3)$ (4) $(x-5)(x^2+2x-3)$

.114 اگر $a=5$ ، $b=-2$ ، $c=-3$ ہے تب

(1) -90 (2) 30 (3) -30 (4) 90

Part IV(b) : Methodology

.115 مندرجہ ذیل کی مثال سے کس استعداد کی جانچ کی جاتی ہے۔ طلباء کو اعداد جیسے 5، 100، 32، 9، 11، 35، 15 کو نزولی ترتیب میں لکھنے کو کہا گیا ہے۔

(1) ربط (2) ظاہر کرنا اور منظر کشی کرنا (3) اظہار کرنا (4) استعدالی ثبوت

.116 ترکیبی طریقہ تدریس (Synthetic Method) کی یہ ایک خوبی ہے۔

(1) مثالوں سے اصول کی طرف (Example to principle)

(2) معلوم سے نامعلوم کی طرف (Known to unknown)

(3) نتیجہ سے مفروضہ

(4) ظاہر سے خیالی Concrete to abstract

117. "دیے گئے اعداد کی درجہ بندی طاق، حقیقت اعداد میں کرنا" مندرجہ ذیل میں کس مقاصد کے تحت آنے والی وضاحت کہلاتی ہے۔

(1)اطلاق (2)مہارت (3)فہم (4)معلومات

118. نصاب معلم کے ہاتھ میں آلہ سے جسکی مدد سے وہ طلباء کو اپنے خیالات و مقاصد کے لحاظ سے کمرہ جماعت میں تبدیل کر سکتا ہے۔ اسطرح کی تعریف اس نے کی

(1)Samuel (2)Siddiqui (3)Cunningham (4) Alberty

119. سکھائے جانے والے مواد کو چھوٹے چھوٹے جز میں بانٹ دیتے ہوئے تدریسی کرنا کہلاتا ہے

(1)micro teaching (2) macro teaching (3) synthetic طریقہ تدریس (4)کوئی بھی نہیں

120. حقیقی اعداد تمام جماعتوں کے نصاب میں شامل ہیں یہ ظاہر کرتا ہے

(1) Spiral تنظیم پہونچ (2) Concentric ھم مرکزی (3)عنوانی پہونچ (4)استقراجی پہونچ

Part V(a) : Environmental Studies – Content

121. ریاستی سطح پرRTI پر عمل آواری کی ذمہ داری ان پر ہوتی ہے۔

(1)گورنر (2)چیف سکریٹری (3)وزیر اعلیٰ (4)اطلاعاتی کمشنر

122. یوم عالمی جنگلات منایا جاتا ہے۔

(1)21/مارچ (2)05/جون (3)06/اکٹوبر (4)دسمبر

123. چمکاڈر اس حس کو بہت زیادہ استعمال کرتا ہے۔

(1)بصارتی (2)جلدی (3)سماعتی (4)سونگھنے

124. ریڑھ کی ہڈی کے درمیان سے گذرتی ہے۔

(1)رعصروف (2)نیوران (3)فقرہ (4)نخاعتی ڈور

125. مصنوعی طریقے سے بیکار مادوں کو خون سے الگ کرنے کا طریقہ کہلاتا ہے۔

(1)Electrolysis (2)Neutrolysis (3) ڈائی لائیسس (4)کوئی بھی نہیں

126. نیسل کے دانے Nissel Granules موجود ہوتے ہیں۔

(1)جگر (2)سریشی خلیے (3)عصبیے Erythro Cytes(4)

127. اس کو Global Grain بھی کہا جاتا ہے۔

(1)گیہوں (2)چاول (3)جوار (4)مکئی

128. گیہوں کی کاشت اس موسم میں کی جاتی ہے۔

(1)خریف (2)ربیع (3)گرما (4)شدید برسات

129. آبی پودے کی مثال ہے۔

(1) ویلنسریا (2)کیاکٹس C roton(3) Money Plant(4)

130. Green House Effect اس گیاس کی وجہ سے واقع ہوتی ہے۔

(1)کاربن مونو آکسائیڈ (2)کلوروفلوروکاربن (3)کاربنڈائی آکسائیڈ (4)اوزون

131. راجیہ سبھا کے چیرمین یہ ہوتے ہیں۔

(1)صدر جمہوریہ (2)وزیر آعظم (3)گورنر (4)نائب صدر جمہوریہ

132. خط سرطان بھارت کی کل کتنی ریاستوں سے گزرتا ہے۔

8 (1) 9(2) 12(3) 13(4)

133. زمین کن دو سیاروں کے درمیان واقع ہے۔

(1)زھرہ–مشتری (2)زھرہ–مریخ (3)زھرہ–زحل (4)عطارد–یوزینس

134. "سواُجلا دھارا" اسکیم کے تحت کھمبوں کی مدد سے پانی کی سربراہی کا نظام کیا کہلاتا ہے۔

(1)بھاگی رتھا (2)مشن کاکتیہ (3)آکاش گنگا (4)کالیشورم

135. حسب ذیل میں کون دستور ساز کمیٹی کے رکن نہیں تھے۔

(1)ڈاکٹر راجندر پرساد (2)گوپالا سوامی اینگر (3)الاڈی کرشنا سوامی ائیر (4)بی۔ ٹی۔ کرشنما چاریولو

136. ریاست تلنگانہ علامت: کاکتیہ تورانم اور چار مینار کا ڈیزائین کس نے تیار کیا۔

(1)KCR (2)اینڈی سری (3)لکشمن ایلئے (4)KTR

137. دستور کے دیباچے میں موجود حسب ذیل اصطلاحوں کی ترتیب بنائیے۔

(1)مقتدر، سماج وادی، غیر مذہبی، جمہوریہ (2)مقتدر، سماج وادی، عوامی جمہوریہ، غیر مذہبی

(3)مقتدر، عوامی، جمہوریہ، غیر مذہبی، سماج وادی (4)عوامی جمہوریہ، مقتدر، سماج وادی، غیر مذہبی

138. موریا سلطنت کے کس صوبائی دارالخلافہ میں سونے کی کانیں تھیں؟

(1)تکشاشیلا (2)اجین (3)سورناگری (4)وجئے پوری

139. ملوپ رادیہات میں کونسا قبیلہ رہتا ہے۔

(1)کانتا (2)سمہا (3)کمارادتہ (4)اسکاندا ناگا

140. تکارام نامی صوفی کس راجا کے زمانے میں تھے۔

(1)میر عثمان علی (2)شیواجی (3)اکبر (4)شاہجہاں

141. یہ دریائے سندھ کی معاون دریا نہیں ہے۔

(1)جہلم (2)لوہت (3)راوی (4)جناب

142. اس معاہدہ کے تحت مجلس اقوام کا قیام عمل میں آیا۔

(1)ویانا کانگریس (2)پیرس معاہدہ (3)ورسیلز معاہدہ (4)خفیہ معاہدہ

143. 1970ء میں سیکولر اور سوشلسٹ کے الفاظ اس میں شامل کئے گئے۔

(1)دستور ساز اسمبلی (2)دستور کے دیباچے (3)مسودہ کمیٹی (4)پارلیمنٹ

144. پنچایت الیکشن کو کون منعقد کرواتے ہیں۔

(1)گرام پنچایت (2)منڈل پرجا پریشد (3)اسٹیٹ الیکشن کمیشن (4)سنٹرل الیکشن کمیشن

Part V(b) : Methodology

145. نقشہ، چارٹس، گراف کو صحیح طور پر اتارنا کس میدان سے تعلق رکھتا ہے؟

(1) جذباتی میدان (2) فہم (3) عملی میدان (4) اطلاق

146. Case Study ان طالب علموں پر کیا جاتا ہے۔

(1) جو عام طور پر سب سے مل جل کر رہتے ہیں (2) تمام طالب علموں پر

(3) جو عام طور پر Adjust نہ ہوتے ہوں (4) ان میں سے کوئی بھی نہیں

147. تدریسی طریقے بدلتے اکتساب کے حصول میں درپیش مشکلات کو دور کرنے کے باوجود تدریسی مقاصد حاصل کرنے میں چند طلباء ناکام ہوں تو کی جانے والی جانچ کہلاتی ہے۔

(1) Remedial Evaluation (2) Diagnostic Evaluation

(3) Programme Evaluation (4) Summative Evaluation

148. کسی موضوع کے تعلق تمام بنیادی معلومات کو مختصراً ایک جماعت میں پڑھایا جاکر پھر آگے کی جماعتوں میں اس موضوع کی تفصیلی باتوں کو پیش کیا جاتا ہے، کہلاتا ہے۔

(1) Spiral Approach (2) Topical Approach

(3) Concentric Approach (4) ان میں سے کوئی بھی نہیں

149. ایسے سوالات جنکے جوابات دینے میں کم وقت 'جانچنا آسان' نشانات کا حساب لگانا آسان ہو Objectivity, Reliability اور Validity پائے جاتے ہوں۔

(1) Essay Type (2) Very Short Answer

(3) Short Answer (4) Objective Type

150. تعلیم کا حق Right to Education اس تاریخ کو نافذ ہوا۔

(1) جنوری 2010 (2) مئی 2010 (3) اپریل 2010 (4) مارچ 2010